ESCOLA: _____

NOME: _____

PROFESSOR: _____ DATA: ___/___ /_____

O REAL

1 -

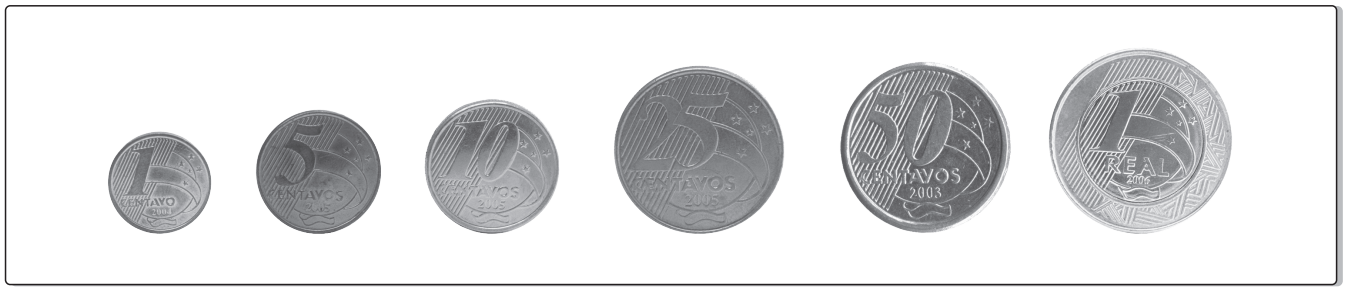

Observe as moedas abaixo.

2 - Calcule os valores.

Quantidade de moedas	Moeda	Total
20	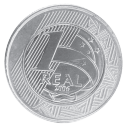	
4	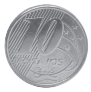	
10	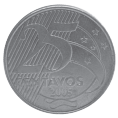	
8	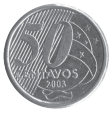	